DATA: .....

NOM: .....

1 Fixa't en el model i després identifica en les imatges el que s'indica:

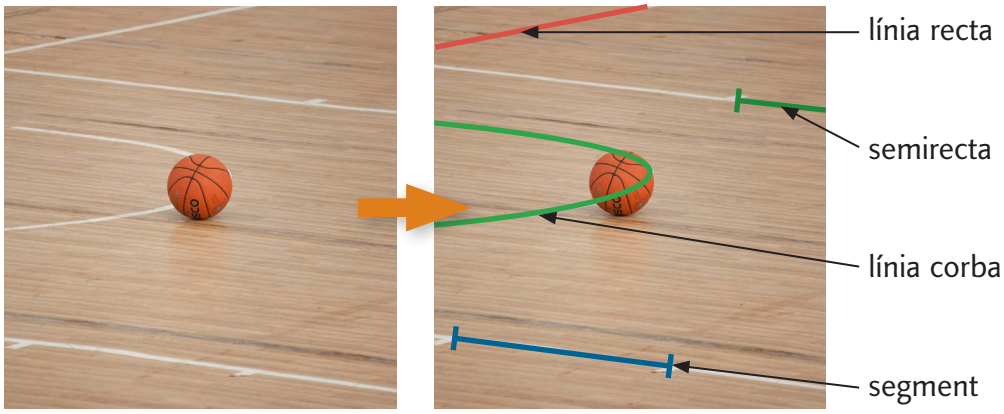

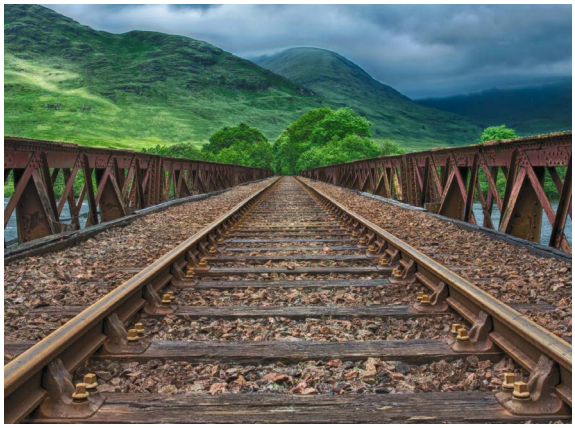

2 línies rectes i 3 segments

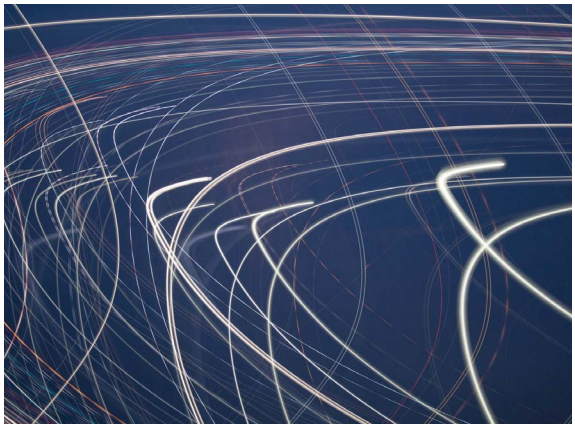

3 línies corbes

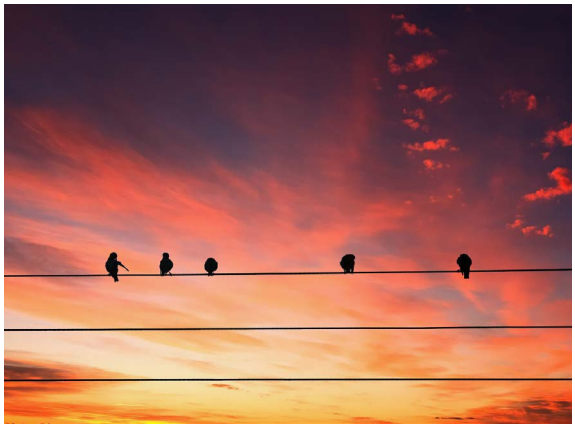

2 línies rectes, 2 semirectes, 3 segments

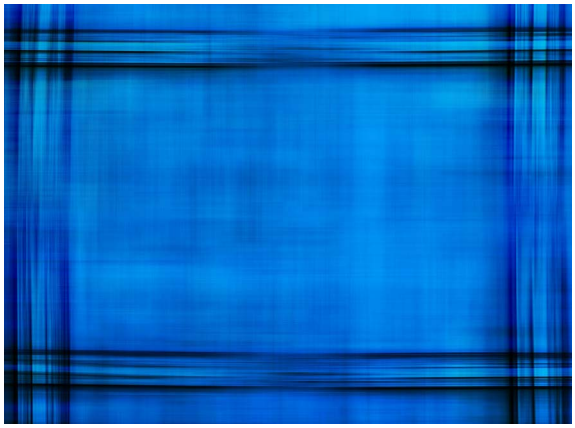

4 semirectes, 4 segments

- Dibuixa algun dels segments que has identificat. Fes servir el regle per fer-ho.

Es poden sumar dos segments? .....

Com seria el segment resultat? .....

I si els restes? ..... Dibuixa-ho!